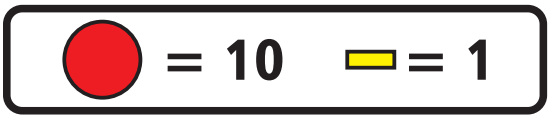

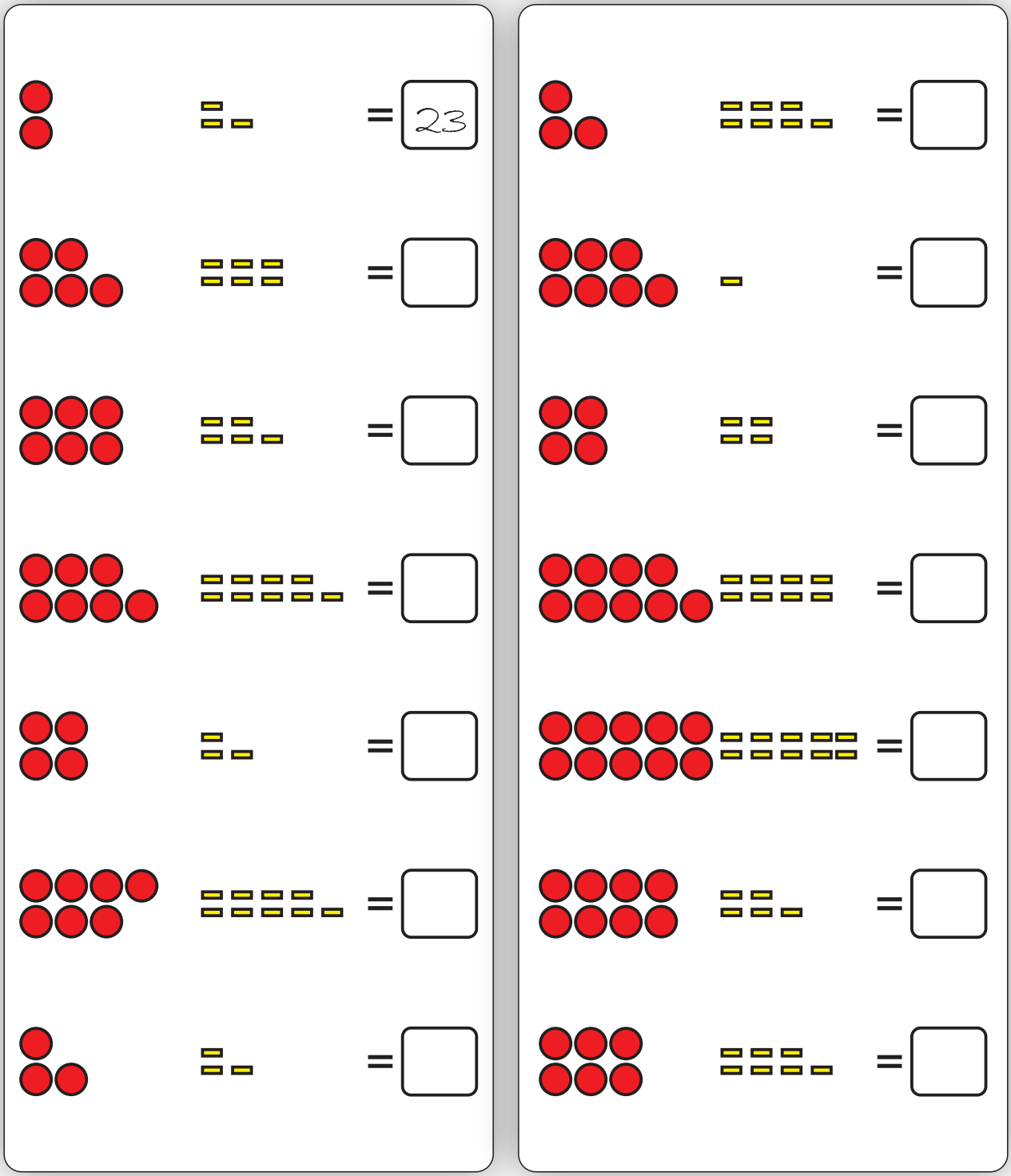

1 Hvis en rød cirkel er 10 værd og en gul klods er 1 værd, hvilke tal kan man så skrive i opgaverne nedenfor?

Mattip om

Énere og tiere

2019 © mattip.dk

Husk at indberette dette ark til Copydan, hvis du er Copydan-skole