Mattip om

Pebernødder 2

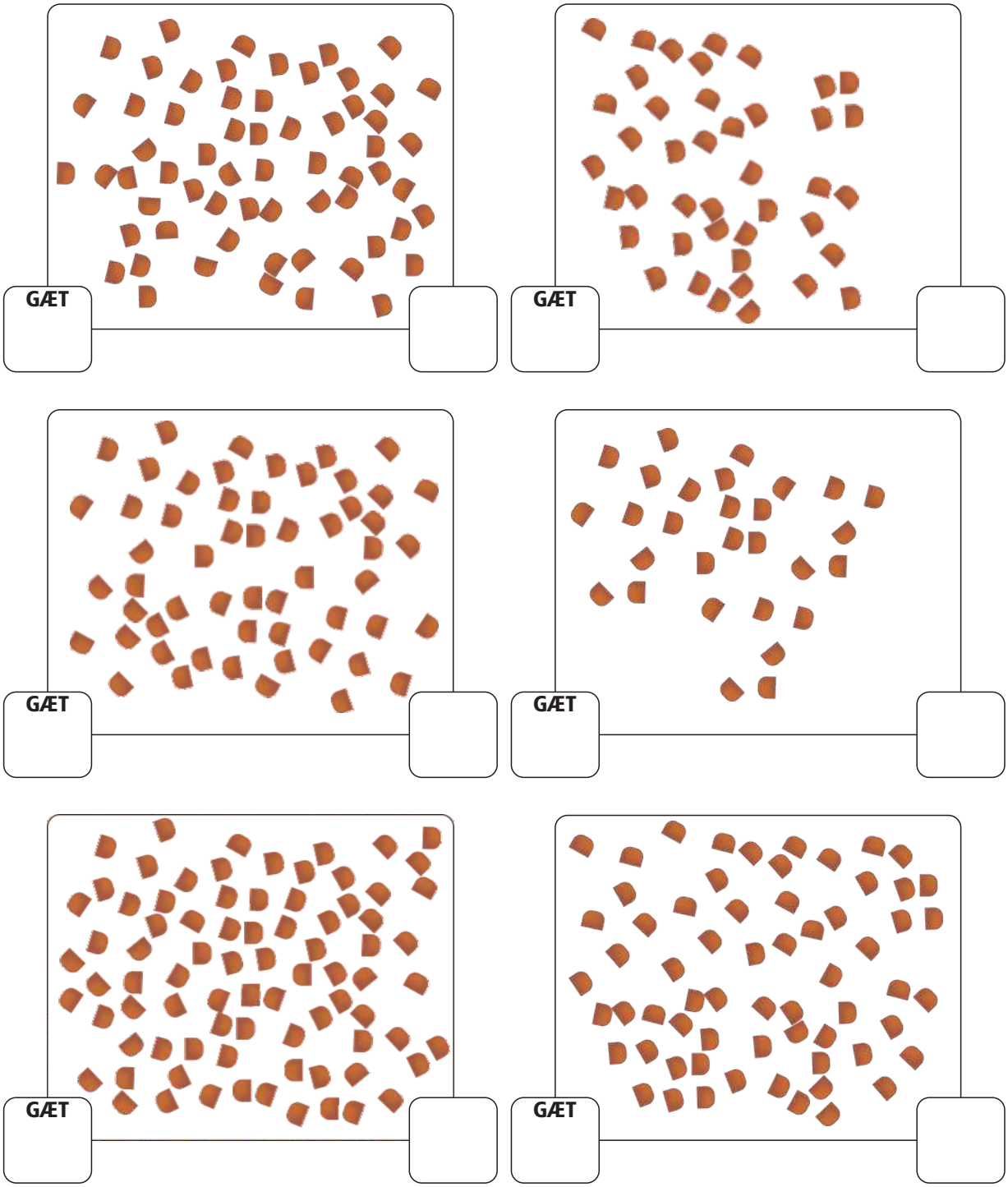

1 Hvor mange pebernødder er der i hver kasse? Hvordan vil du gøre? Skriv dit gæt i venstre kasse, før du laver din optælling.

2018 © mattip.dk